1ª Repetição Escrita de Sistemas Lógicos
1994

Leia cuidadosamente o enunciado, pense calmamente sobre o que vai escrever, dando uma resposta clara e sucinta às questões apresentadas. Justifique convenientemente a sua resposta, e use uma **caligrafia legível** ! Tem 100 min para resolver o teste. Boa sorte !

1) Preencha, justificando, a seguinte tabela

Decimal	Binário natural	Octal	Hexadecimal
74			
	00100110		
		53	
			44

2.1) Qual o valor de 10,84H na base decimal ?
2.2) Escreva 00100001 (binário) na base 5.

3) Porque é que se usa o sistema de numeração binário, e não decimal, quando se trabalha com sistemas digitais ? Não seria possível resolver os mesmos problemas noutra base qualquer ? Quais seriam as desvantagens de outros sistemas ?

4) Utilizando notação binária de complemento para dois. Realize as seguintes operações:

33 - 9 - 12 + 7 10 + 3

5) Como decerto se lembrará, nas "fotocópias de acetatos" vinha um problema, que por falta de tempo não foi resolvido. Escreva agora o logigrama do circuito que resolve o problema:

● PROBLEMA DO SEMÁFORO "POR PEDIDO"

– Imagine que num dado local existe um estrangulamento numa estrada onde só passa um automóvel. Existe um sensor, em cada lado do estrangulamento, para indicar que há aí um automóvel, e dois semáforos (verde/vermelho) que controlam o acesso a essa área. Se apenas houver automóveis de um dos lados, o semáforo deverá deixar passar esses automóveis. Se não houver automóveis em qualquer dos lados, os semáforos deverão estar ambos vermelhos. Caso contrário, o semáforo deverá estar verde para apenas um dos lados (à sua escolha).

6) Um camarada seu do 4º ano desenhou e contruiu um interface que permite ligar equipamentos usados em navios (odómetros, anemómetros, GPS, etc) que usam a norma 183 do NMEA (National Maritime Electronics Association) a computadores pessoais (via RS232). O referido protocolo usa velocidades de transmissão relativamente baixas. Diga, justificando com os conhecimentos que tem neste momento, que tipo de familia lógica é que acha que ele deveria ter usado.

7.1) Porque é que o nível lógico 1 em TTL não é (quase nunca) representado por 5V, quando em linguagem corrente dizemos sempre que 1 lógico são 5 V ?
7.2) Porque é que as gamas tensões eléctricas que representam 0 e 1 não são especificadas da mesma maneira para as entradas e para as saídas das gates TTL ?
7.3) Qual a vantagem da família TTL em relação à família DTL ?

7.4) Dê um exemplo de uma aplicação, na casa das máquinas de um navio, onde seria conviente usar circuitos da família 54xx, e outro onde os 74xx serão mais aconselháveis. Explique porque é que um deles é mais aconselhável que o outro na circunstância escolhida.

5)

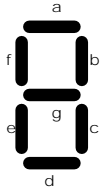

Considere o seguinte display de 7 seguementos

Pretende-se usar esse display para visualizar um dígito decimal, representado com 4 bits. Se, por ventura, esses quatro bits representarem um número superior a 9, os leds deverão ficar todos desligados. Projecte um circuito que active o led "*f*" consoante as entradas. Apresente a sua tabela de verdade, a função simplificada, e o logigrama do circuito.

8.2) Qual a função lógica representada pelo circuito abaixo ? Implemente-a usando apenas 1 circuito integrado.

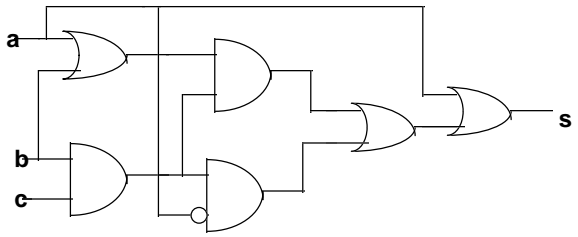

Sem mais, de momento, depedimo-nos atenciosamente,

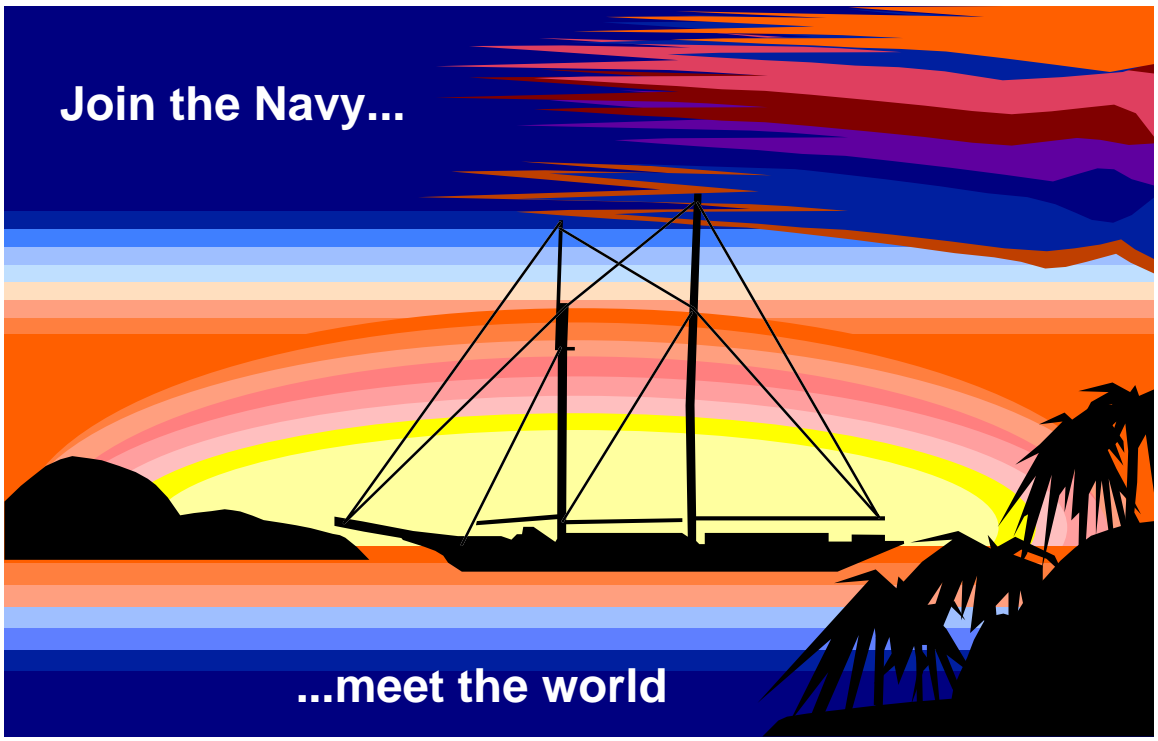

The comes after.

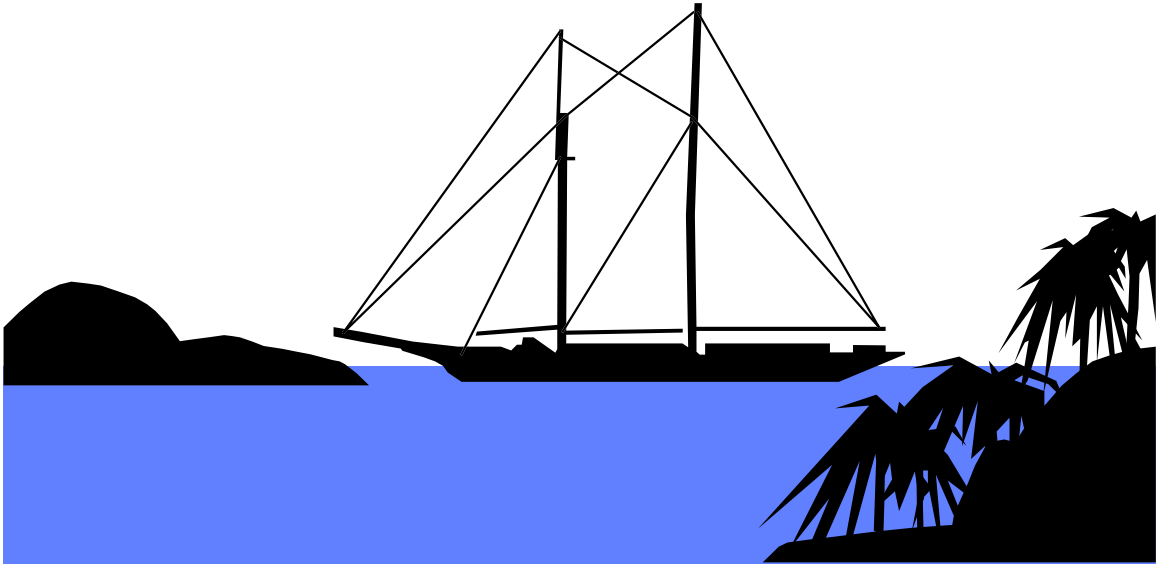

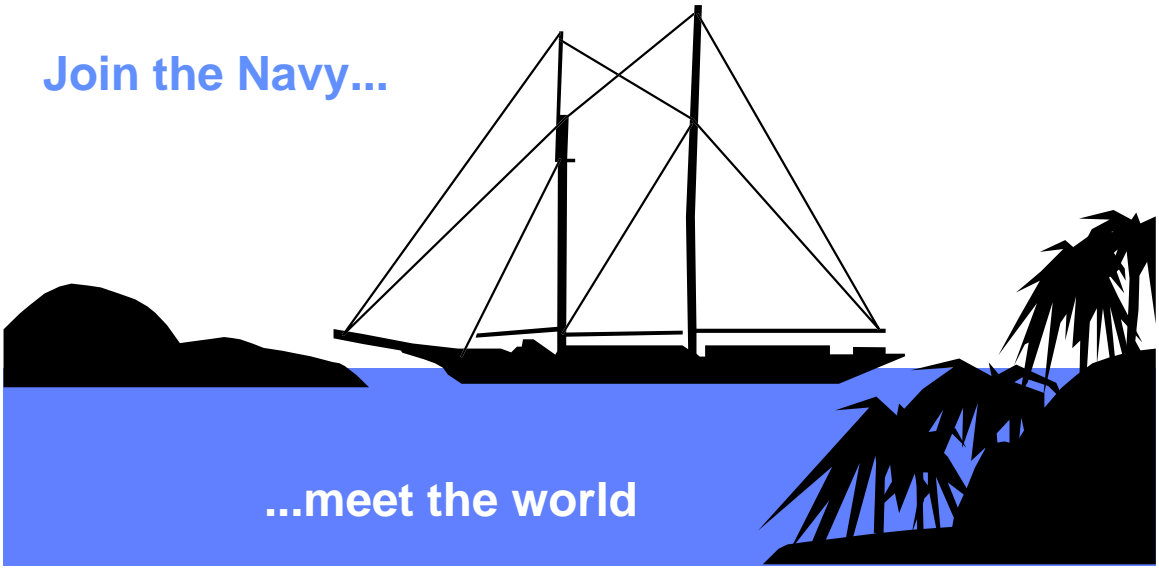